Exploiter un tableau de mesures en sciences physiques Grâce à la calculatrice graphique

Exemple choisi : l'étude de la chute libre en cinématique

1. *Relevée des mesures*

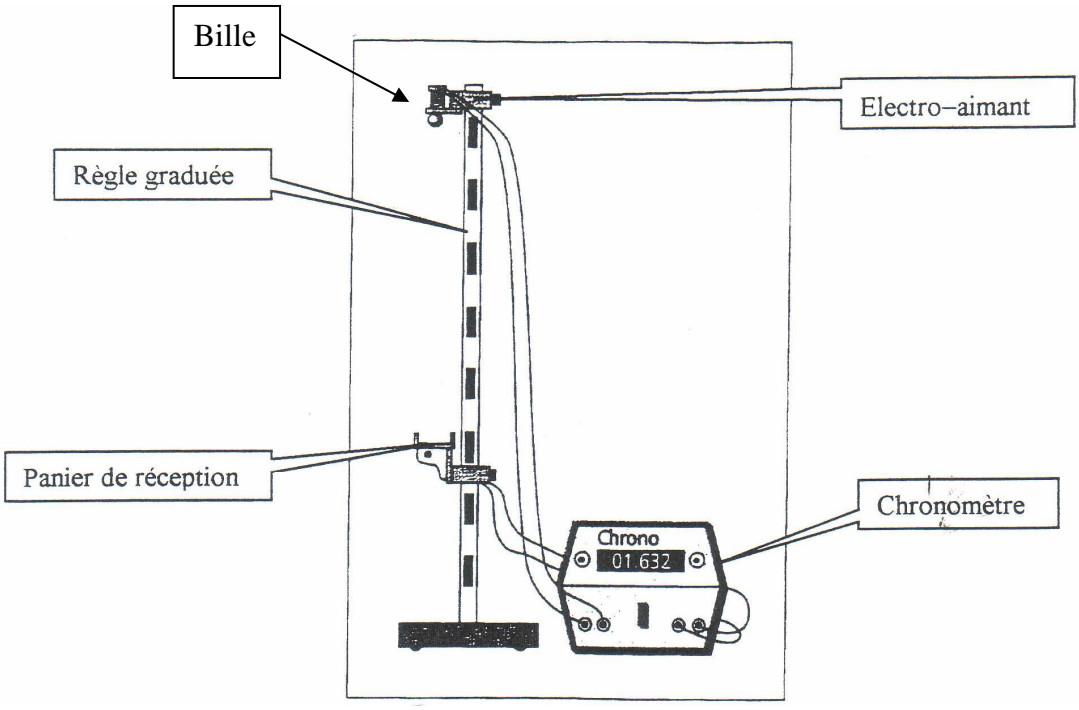

Le dispositif suivant nous a permis de mesurer le temps ***t*** que met une bille lorsqu'elle tombe d'une hauteur ***h***.

Hauteur de chute ***H (m)***	0	0,3	0,4	0,5	0,6	0,7	0,8					
Durée de chute ***t (s)***	*0*	*0,247*	*0,287*	*0,319*	*0.351*	*0.379*	*0.404*					

2. *Exploitation des résultats à l'aide de la calculatrice graphique*

2.1 *Entrée des mesures*

Appuyer sur le touche STAT

Dans le menu STAT, choisir **EffListe** pour supprimer les données déjà enregistrées : La calculatrice demande quelles listes : Saisir 2nd 1 pour **L1 , idem pour L2, L3** par exemple (**La virgule** est une touche , de la calculatrice).Réponse attendue de la calculatrice : **Fait .**

Les tableaux ainsi vidés, saisir les nouvelles valeurs (mesures) :

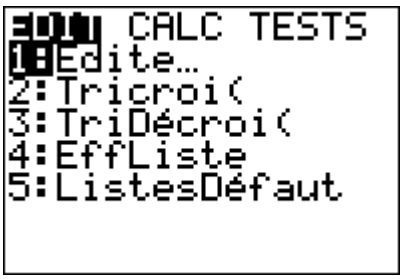

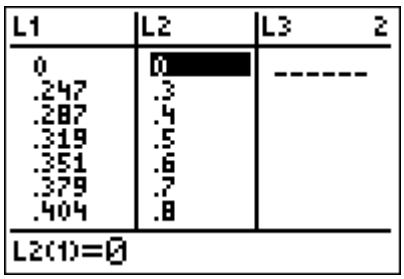

Les valeurs **L1** correspondront à la **durée** de la chute en secondes, les valeurs **L2** seront les **hauteurs** de chute correspondantes.

2.2 *Visualisation du graphique à l'écran*

Appuyer sur le menu 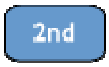 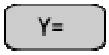 pour obtenir le menu **Graph Stats** et activer la fonction « tracé » du graphique (Aff)

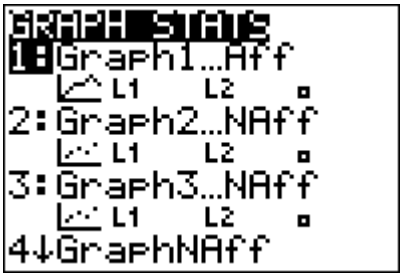

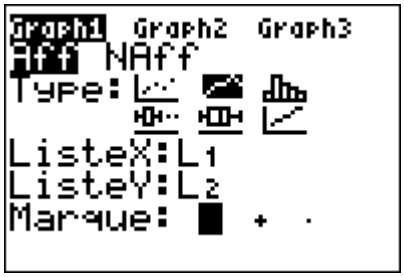

Utiliser la touche

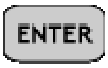

pour atteindre le deuxième affichage

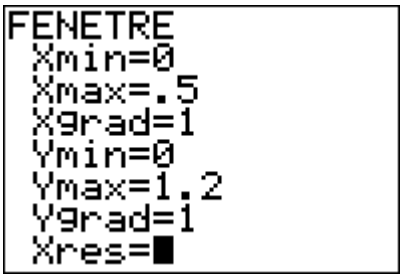

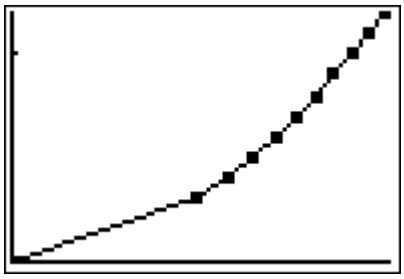

2.3 *Tester des calculs sur les listes (fonction tableur de la calculatrice)*

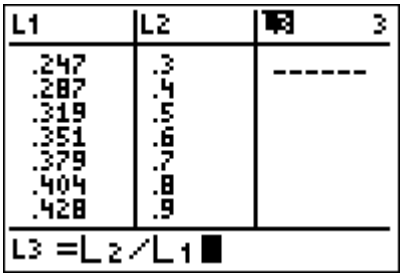

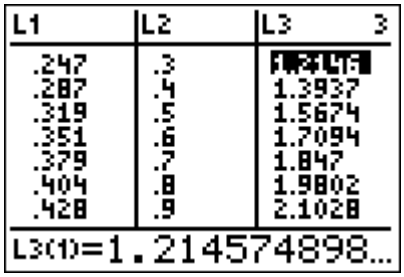

Aller sur l'entête de la colonne L3 et entrer le calcul que vous voulez effectuer pour chaque couple des valeurs du tableau : Calculons L2 : L1 pour vérifier si les valeurs sont proportionnelles ou pas.

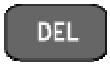

Attention ici : supprimer au préalable les deux premières valeurs égales à zéro en utilisant la touche :

Conclusion les valeurs de ces 2 colonnes sont-elles proportionnelles :

☐ Oui ☐ Non Justifier ……

2.4 *Tester un modèle mathématique qui se rapprocherait de la loi*

Selon le graphique, vous pouvez essayer de chercher quelle est équation de la courbe.
Au préalable, réinsérer les valeurs zéro du tableau, placer le curseur sur la première valeur et saisir

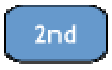

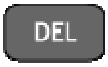

(**INS**) puis

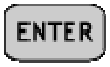

- Pour une droite, vous allez essayer une « régression linéaire » :

Dans le menu **STAT**, choisissez **CALC** puis **RegLin**, il faudra ensuite entrer les deux listes dans l'ordre (abscisse et ordonnée) séparées par une virgule.

La calculatrice affiche :

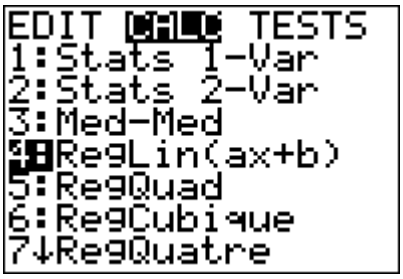

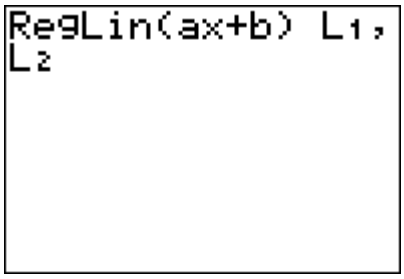

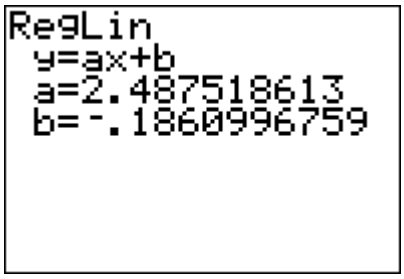

Remarque importante: La calculatrice donne quand même un résultat même si la loi n'obéit pas à ce modèle mathématique, il faut donc aussi savoir interpréter un graphique !!!

➢ Donc pour une autre courbe, une parabole par exemple essayer :

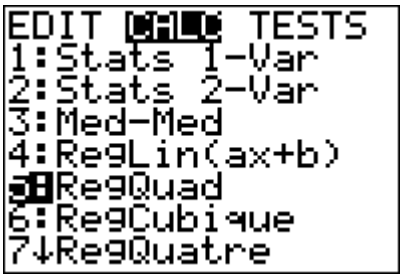

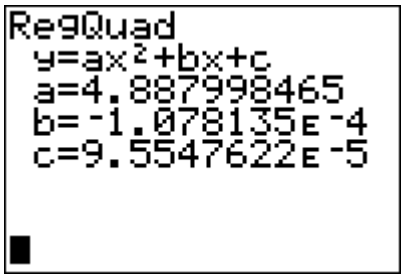

En remarquant que les coefficients ***b*** et ***c***, très proches de zéro, peuvent être considérés comme nuls, quelle est l'équation représentée par cette courbe ?

y = ……

3. *Interprétation des mesures*

Aller sur l'entête de la colonne L3 et effacer cette liste à l'aide de la touche CLEAR

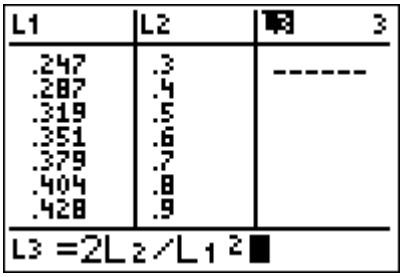

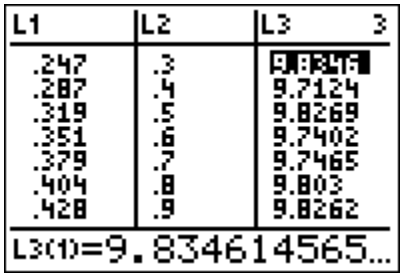

puis la touche ENTER En L3 , calculer le rapport : $2\,\frac{h}{t^2}$ c'est-à-dire : $2\,\frac{L2}{(L1)^2}$

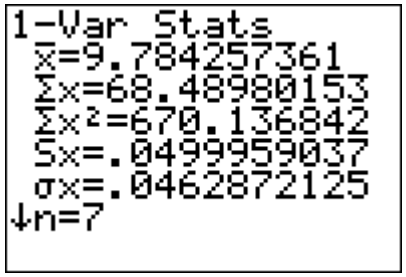

Calculer la moyenne de ces résultats. Pour ceci, dans le menu **STAT**, choissez **CALC** puis

1_Var Stats L3 (il faut spécifier ce **L3** en tapant : 2nd 3 ENTER)

La moyenne est de : $\bar{x}$ = ……

4. *Conclusion*

L'équation horaire de la chute libre de la bille est donnée par la relation **:** $\mathbf{h = \frac{1}{2}gt^2}$

(ou g représente la gravitée en N/kg)

Remplacer dans cette expression **g** par la valeur trouvée ci-dessus et comparer ce résultat avec l'équation trouvée dans le chapitre 2.4

$$\mathbf{h = \frac{1}{2} \times \ldots\ldots\ldots t^2}$$

y = ...

Cette relation est-elle applicable avec les mesures relevées dans le premier chapitre ?

……

……